Nederlandse spaarvarkentjes

Hoeveel geld zit er in het oranje 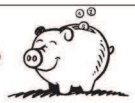 *?*

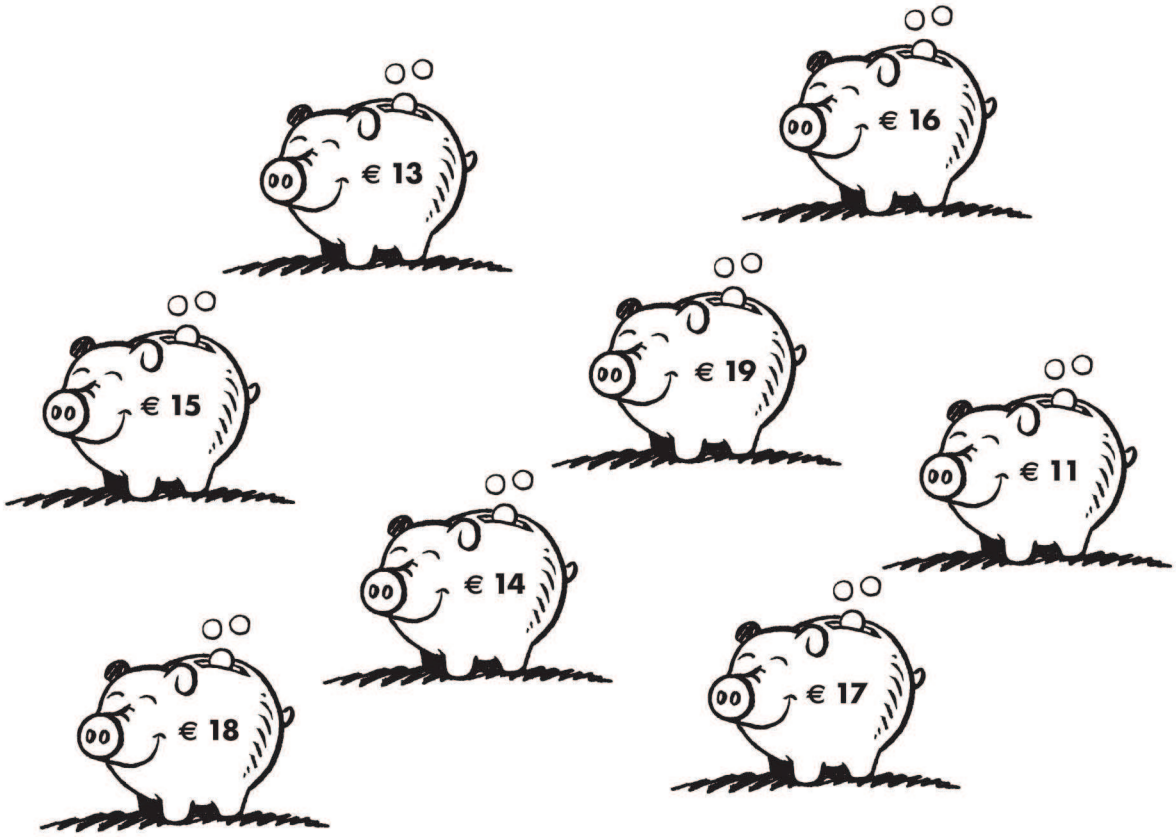

2 • roze 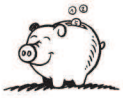 = gele 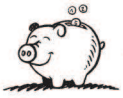 + € 5

6 • donkerblauwe 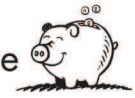 = groene 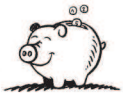 – € 4

4 • lichtblauwe 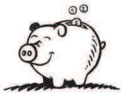 = paarse 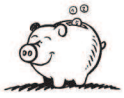 – € 5

1 • gele 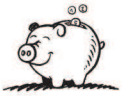 = € 7 + € 7

7 • rode 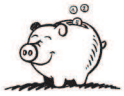 = donkerblauwe 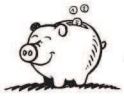 + € 2

3 • paarse 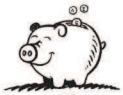 = roze 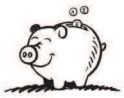 – € 3

5 • groene 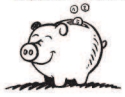 = lichtblauwe 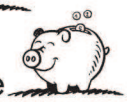 + € 6